ابتدائية فرهي رشيد — السنـــة الدراسية 2018/2017

السنة الرابعة ابتدائي — المقاطعة ع 29 بالأخضـــــرية

امتحان الفصل الأول المقترح في التربية التاريخ رقم 1

السؤال الأول : (3ن)

ضع كل كلمة في مكانها المناسب :

مولد – التاريخيُّ – محرم – محمد صلى الله عليه و سلم – هجري – عيسى عليه السلام – ذو الحجة – هجرة – ميلادي .

* ينقسم التقويم ..... إلى تقويم ..... و تقويم .....

* التقويم الميلادي يبدأ من ..... سيدنا ..... و التقويم الهجري يبدأ من ..... سيدنا ..... من مكة إلى المدينة المنورة .

* تبدأ السنة الهجرية بشهر ..... و تنتهي بشهر .....

السؤال الثاني : (2,5ن)

ضع صحيح او خطأ أمام كل عبارة :

العبـــــــــــارة	الجـــواب
* يبدأ التقويم الميلادي من ميلاد سيدنا نوح عليه السلام .	.....
* يقتصر التقويم الهجري على الشعوب الإسلامية فقط في تسجيل الأحداث المختلفة .	.....
* ميلاد سيدنا محمد صلى الله عليه و سلم هو بداية التاريخ الهجري .	.....
* نرمز للتقويم الهجري بالرمز (ق . م) .	.....
* لكل مرحلة تاريخية تاريخ بداية و تاريخ نهاية .	.....
* التقويم الميلادي تستعمله كل الشعوب في تسجيل الأحداث المختلفة .	.....

السؤال الثالث : (2,5ن)

حدد طول الفترتين التاريخيتين من السلم الزمني الآتي :

1/ العصر الوسيط : ..... سنة (من سنة ..... إلى سنة .....)

2/ العصر الحديث : ..... سنة (من سنة ..... إلى سنة .....)

3/ أطول فترة من بينهما هي : .....

4/ ماذا نعني بالرمز (ق.م) : .....

العصر المعاصر	إلى يومنا هذا ..... 1830 م
العصر الحديث	1519 م .....
العصر الوسيط	647 م .....
العصر القديم	3200 ق.م .....

بالتوفيق

www.ency-education.com/4ap.html

تصحيح امتحان الفصل الأول المقترح في التاريخ رقم 1

السؤال الأول : (3ن)

ضع كل كلمة في مكانها المناسب :

مولد – التاريخيُّ – محرم – محمد صلى الله عليه و سلم – هجري – عيسى عليه السلام – ذو الحجة – هجرة – ميلادي .

* ينقسمَ التقويم **التاريخي** إلى تقويم **هجري** و تقويم **ميلادي** .
* التقويم الميلادي يبدأ من **مولد سيدنا عيسى عليه السلام** و التقويم الهجري يبدأ من **هجرة** سيدنا **محمد صلى الله عليه و سلم** من مكة إلى المدينة المنورة .
* تبدأ السنة الهجرية بشهر **محرم** و تنتهي بشهر **ذو الحجة** .

السؤال الثاني : (2,5ن)

ضع صحيح او خطأ أمام كل عبارة :

العبـــــــــــارة	الجـــواب
* يبدأ التقويم الميلادي من ميلاد سيدنا نوح عليه السلام .	خطـــأ
* يقتصر التقويم الهجري على الشعوب الإسلامية فقط في تسجيل الأحداث المختلفة .	صحـــيح
* ميلاد سيدنا محمد صلى الله عليه و سلم هو بداية التاريخ الهجري .	خطـــأ
* نرمز للتقويم الهجري بالرمز (ق . م) .	خطـــأ
* لكل مرحلة تاريخية تاريخ بداية و تاريخ نهاية .	صحـــيح
* التقويم الميلادي تستعمله كل الشعوب في تسجيل الأحداث المختلفة .	صحـــيح

السؤال الثالث : (2,5ن)

حدد طول الفترتين التاريخيتين من السلم الزمني الآتي :

1/ العصر الوسيط : **872** سنة (من سنة **647** م إلى سنة **1519** م)

2/ العصر الحديث : **311** سنة (من سنة **1519** م إلى سنة **1830** م)

3/ أطول فترة من بينهما هي : فترة العصر الوسيط .

4/ نعني بالرمز (ق.م) : **قبل الميلاد** .

العصر المعاصر	إلى يومنا هذا ..... 1830 م
العصر الحديث	..... 1519 م
العصر الوسيط	..... 647 م
العصر القديم	..... 3200 ق.م

www.ency-education.com/4ap.html

ابتدائية فرهي رشيد — السنـــة الدراسية 2018/2017

السنة الرابعة ابتدائي — المقاطعة ع 29 بالأخضـــــرية

امتحان الفصل الأول المقترح في التاريخ رقم 2

السؤال الأول : (4ن)

أجب عن الأسئلة التالية :

1/ في أي سنة كانت الهجرة الأولى للمسلمين ؟

.....

2/ في أي سنة هاجر الرسول صلى الله عليه و سلم من مكة إلى المدينة ؟

.....

3/ كم توافق السنة الهجرية الأولى (1هـ) بالميلادي ؟

.....

4/ ما هو أهم نشاط اقتصادي كان يمارسه العرب في الجاهلية ؟

.....

السؤال الثاني : (3ن)

أكمل الفراغ :

* يرتبط التاريخ الميلادي بـ : .....
* اندلعت الثورة التحريرية الكبرى في : .....
* اعترفت فرنسا بوقف إطلاق النار في : .....
* ظهرت الكتابة لأول مرة سنة : .....
* من ابرز شخصيات العصر القديم : .....
* من الصفات الذميمة التي اشتهر بها العرب في الجاهلية هي : .....

السؤال الثالث : (3ن)

أربط بسهم بين الحدث و تاريخه :

الهجرة النـــــبوية •	• 10 ذي الحـــــــجة
يوم المـــــــعلم •	• 03 ديســـــــمبر
عيد الاستـــــقلال •	• 622 ميـــــــلادي
المولد النبوي الشريف •	• 05 جـــــــويلية 1962
اليوم العالمي للمعوقين •	• 01 شـــــــــوال
عيد الفطر الـــمبارك •	• 12 ربيـــــــع الأول

بالتوفيق

www.ency-education.com/4ap.html

تصحيح امتحان الفصل الأول المقترح في التربية التاريخ رقم 2

السؤال الأول : (4ن)

أجب عن الأسئلة التالية :

1/ كانت الهجرة الأولى للمسلمين سنة : **615 ميلادي** .

2/ هاجر الرسول صلى الله عليه و سلم من مكة إلى المدينة سنة : **622 ميلادي** .

3/ توافق السنة الهجرية الأولى (**1 هـ**) بالميلادي : **622 ميلادي** .

4/ أهم نشاط اقتصادي كان يمارسه العرب في الجاهلية هو : **التجارة** .

السؤال الثاني : (3ن)

أكمل الفراغ :

* يرتبط التاريخ الميلادي بـ : **ميلاد سيدنا عيسى عليه و سلم .**
* اندلعت الثورة التحريرية الكبرى في : **01 نوفمبر 1954 م**
* اعترفت فرنسا بوقف إطلاق النار في : **19 مارس 1962 م**
* ظهرت الكتابة لأول مرة سنة : **3200 ق.م**
* من ابرز شخصيات العصر القديم : **ماسينيسا**
* من الصفات الذميمة التي اشتهر بها العرب في الجاهلية هي : **الثأر** .

السؤال الثالث : (3ن)

أربط بسهم بين الحدث و تاريخه :

الهجرة النبوية	05 اكتوبر
يوم المعلم	03 ديسمبر
عيد الاستقلال	622 ميلادي
المولد النبوي الشريف	05 جويلية 1962
اليوم العالمي للمعوقين	01 شوال
عيد الفطر المبارك	12 ربيع الأول

www.ency-education.com/4ap.html

ابتدائية فرهي رشيد — السنـــة الدراسية 2018/2017

السنة الرابعة ابتدائي — المقاطعة ع 29 بالأخضـــــرية

امتحان الفصل الأول المقترح في التاريخ رقم 3

السؤال الأول : (2,5ن)

أكتب الأحداث التالية في الخانة المناسبة :

عيد الطفولة – عيد العمال – عيد الثورة – عيد الاستقلال – عيد المعلم

التواريخ	05 أكتوبر	01 نوفمبر	01 ماي	01 جوان	05 جويلية
المناسبات	....	....	....	....	....

السِؤال الثاني : (3ن)

قسم المؤرخون العصور التاريخية إلى أربعة مراحل .

* فما هي هذه المراحل ؟

* أذكرها بالترتيب .

السؤال الثالث : (4,5ن)

أنسب كل عيد إلى التقويم الذي يناسبه بوضع الحرف (هـ) أو (م)

العيـــــد	المناسبة	هجري	ميلادي
أول محرم	.....	.....	.....
أول نوفمبر	.....	.....	.....
أول جانفي	.....	.....	.....
أول شوال	.....	.....	.....
10 ذي الحجة	.....	.....	.....
05 جويلية	.....	.....	.....

بالتوفيق

www.ency-education.com/4ap.html

تصحيح امتحان الفصل الأول المقترح في التاريخ رقم 3

السؤال الأول : (2,5ن)

أكتب الأحداث التالية في الخانة المناسبة :

التواريخ	05 أكتوبر	01 نوفمبر	01 ماي	01 جوان	05 جويلية
المناسبات	عيد المعلم	عيد الثورة	عيد العمال	عيد العمال	عيد الاستقلال

السؤال الثاني : (3ن)

- العصور التاريخية هي :

1/ العصر القديم .

2/ العصر الوسيط .

3/ العصر الحديث .

4/ العصر المعاصر .

السؤال الثالث : (4,5ن)

أنسب كل عيد إلى التقويم الذي يناسبه بوضع الحرف (هـ) أو (م)

العيـــــد	المناسبة	هجري	ميلادي
أول محرم	رأس السنة الهجرية	هـ	/
أول نوفمبر	عيد الثورة الجزائرية	/	م
أول جانفي	رأس السنة الميلادية	/	م
أول شوال	عيد الفطـــر المبارك	هـ	/
10 ذي الحجة	عيد الأضحى المبارك	هـ	/
05 جويلية	عيد الاســـــتقلال	/	م

بالتوفيق

www.ency-education.com/4ap.html

ابتدائية فرهي رشيد — السنـــة الدراسية 2018/2017

السنة الرابعة ابتدائي — المقاطعة ع 29 بالأخضـــــرية

امتحان الفصل الأول المقترح في التاريخ رقم 4

السؤال الأول : (4ن)

أجب عن الأسئلة التالية :

1/ بماذا سميت الفترة التي ظهور الإسلام في شبه الجزيرة العربية ؟

.....

2/ ما هي السيمات التي كانت سائدة بين القبائل في الجاهلية ؟

.....

3/ ما هي أشهر حرب حدثت في الجاهلية ؟

.....

4/ بين أي قبيلتين حدثت هذه الحرب ؟

.....

السؤال الثاني : (3,5ن)

أربط بسهم بين الحدث و تاريخه :

* فتح القسطنطينية •	• 3200 ق.م
* قيام الثورة الفرنسية •	• 27 نوفمبر 1832 م
* سقوط مدينة غرناطة •	• 05 جويلية 1962 م
* سقوط مدينة روما •	• 1453 م
* مبايعة الأمير عبد القادر •	• 1789 م
* ظهور الكتابة •	• 1492 م
* عيد الاستقلال •	• 476 م

السؤال الثالث : (2,5ن)

أنسب لكل صورة عنوانها المناسب :

ماسينيسا - خير الدين برباروس - مبايعة الأمير عبد القادر - اليوم العالمي للبيئة - يوم العلم .

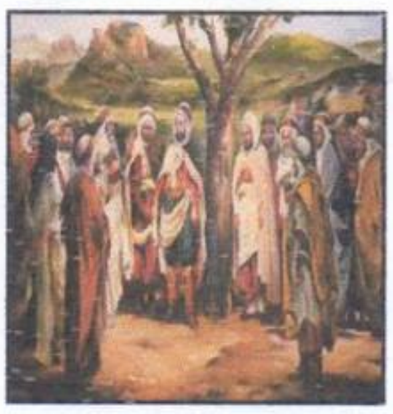

.....

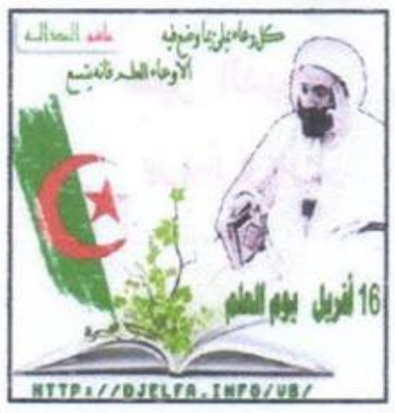

.....

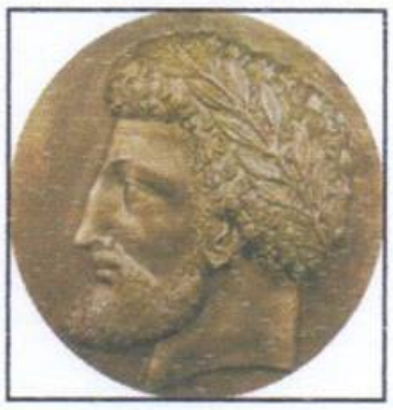

.....

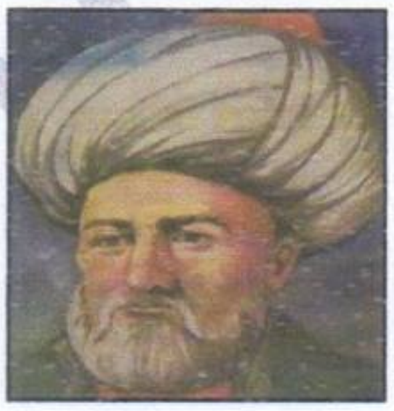

.....

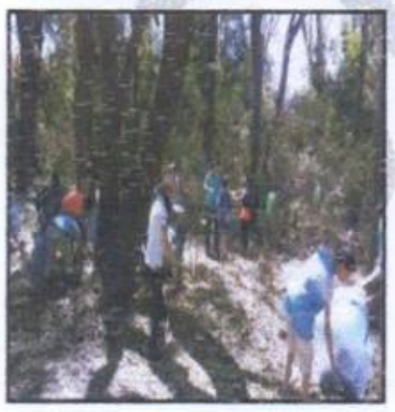

.....

بالتوفيق

www.ency-education.com/4ap.html

تصحيح امتحان الفصل الأول المقترح في التاريخ رقم 4

السؤال الأول : (4ن)

أجب عن الأسئلة التالية :

1/ سميت الفترة التي ظهور الإسلام في شبه الجزيرة العربية : **بالجاهلية** .

2/ السيمات التي كانت سائدة بين القبائل في الجاهلية هي : **الحروب و الإغارات** .

3/ أشهر حرب حدثت في الجاهلية هي : **حرب داحس و الغبراء** .

4/ حدثت هذه الحرب بين قبيلتين : **عبس و ذبيان** .

السؤال الثاني : (3,5ن)

أربط بسهم بين الحدث و تاريخه :

* فتح القسطنطينية	3200 ق.م
* قيام الثورة الفرنسية	27 نوفمبر 1832 م
* سقوط مدينة غرناطة	05 جويلية 1962 م
* سقوط مدينة روما	1453 م
* مبايعة الأمير عبد القادر	1789 م
* ظهور الكتابة	1492 م
* عيد الاستقلال	476 م

السؤال الثالث

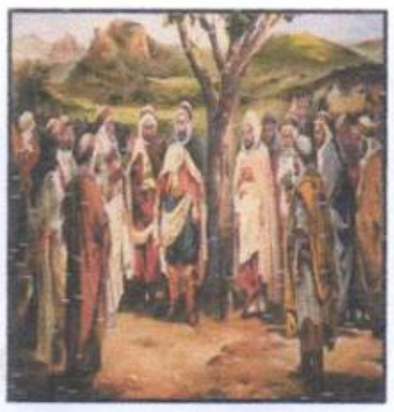

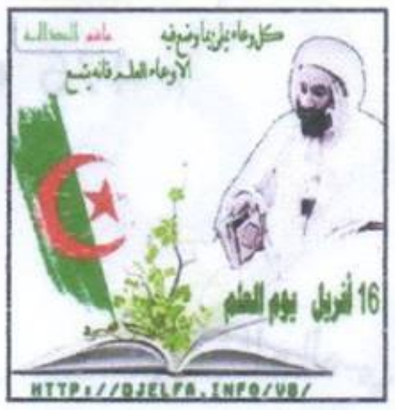

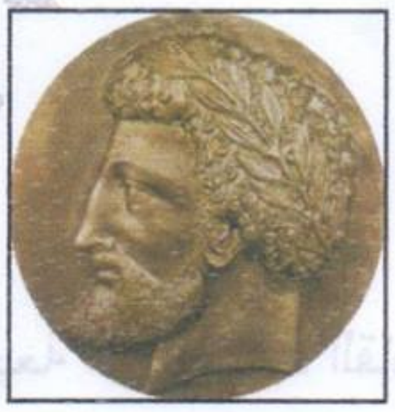

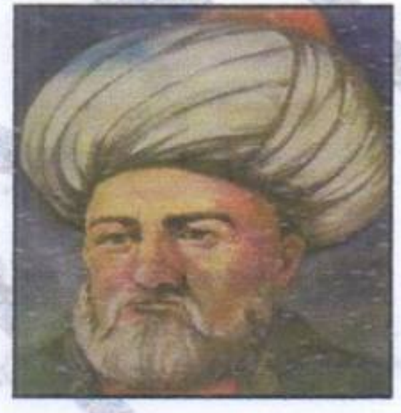

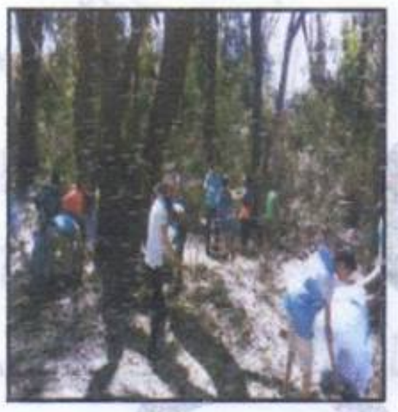

: (2,5ن)

أنسب لكل صورة عنوانها المناسب :

مبايعة الأمير عبد القادر

يوم العلم

ماسينيسا

خير الدين بربروس

المحافظة على البيئة

www.ency-education.com/4ap.html

ابتدائية فرهي رشيد — السنـــة الدراسية 2018/2017

السنة الرابعة ابتدائي — المقاطعة ع 29 بالأخضـــــرية

امتحان الفصل الأول المقترح في التاريخ رقم 5

السؤال الأول : (5ن)

أجب بصحيح أو خطأ :

* الحصول على شهادة الليسانس حدث شخصي .....
* حفل زفاف هو حدث وطني .....
* نحتفل في كل سنة برأس السنة الميلادية في 01 ماي .....
* تحتفل الجزائر باليوم الوطني للمعوقين في 14 مارس .....
* تنقسم مراحل التاريخ إلى 5 مراحل .....
* كان العالم الإسلامي يعيش أزهى عصوره في العصر الوسيط .....
* من أشهر ملوك العصر القديم " ماسينيسا " .....
* قامت الثورة الفرنسية سنة 1789 م .....
* عيد الأضحى عيد من الأعياد الوطنية .....
* تم وقف إطلاق النار في 19 مارس 1962 .....

السؤال الثاني : (3ن)

أجب عن الأسئلة التالية :

1/ في أي سنة أراد أبرهة الحبشي هدم الكعبة ؟

.....

2/ بما يذكرك هذا التاريخ ؟

.....

3/ لماذا أراد أبرهة الحبشي هدم الكعبة ؟

.....

السؤال الثالث

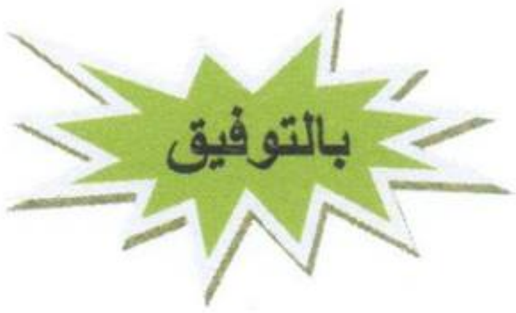

: (2ن)

أنسب الشخصيات التالية إلى المرحلة التاريخية التي ينتمي إليها :

* عقبة بن نافع ●	● العصر الحديث
* ماسينيسا ●	● العصر الوسيط
* الأمير عبد القادر ●	● العصر القديم
* خير الدين بربروس ●	● العصر المعاصر

www.ency-education.com/4ap.html

تصحيح امتحان الفصل الأول المقترح في التاريخ رقم 5

السؤال الأول : (5ن)

أجب بصحيح أو خطأ :

* الحصول على شهادة الليسانس حدث شخصي — صحيح
* حفل زفاف هو حدث وطني — خطأ
* نحتفل في كل سنة برأس السنة الميلادية في 01 ماي — خطأ
* تحتفل الجزائر باليوم الوطني للمعوقين في 14 مارس — صحيح
* تنقسم مراحل التاريخ إلى 5 مراحل — خطأ
* كان العالم الإسلامي يعيش أزهى عصوره في العصر الوسيط — صحيح
* من أشهر ملوك العصر القديم " ماسينيسا " — صحيح
* قامت الثورة الفرنسية سنة 1789 م — صحيح
* عيد الأضحى عيد من الأعياد الوطنية — خطأ
* تم وقف إطلاق النار في 19 مارس 1962 — صحيح

السؤال الثاني : (3ن)

أجب عن الأسئلة التالية :

1/ أراد أبرهة الحبشي هدم الكعبة في : **سنة 571 ميلادي .**

2/ يذكرك هذا التاريخ : **بمولد الرسول صلى الله عليه و سلم .**

3/ أراد أبرهة الحبشي هدم الكعبة : **لتحويل الكعبة إلى بلاده .**

السؤال الثالث : (2ن)

أنسب الشخصيات التالية إلى المرحلة التاريخية التي ينتمي إليها :

* عقبة بن نافع	العصر الحديث
* ماسينيسا	العصر الوسيط
* الأمير عبد القادر	العصر القديم
* خير الدين بربروس	العصر المعاصر

www.ency-education.com/4ap.html

ابتدائية فرهي رشيد — السنـــة الدراسية 2018/2017

السنة الرابعة ابتدائي — المقاطعة ع 29 بالأخضـــــرية

امتحان الفصل الأول المقترح في التاريخ رقم 6

السؤال الأول : (5ن)

أجب عن الأسئلة التالية :

1/ متى حدثت الهجرة الأولى ؟ .....

2/ إلى أين كانت ؟ .....

3/ لماذا ؟ .....

4/ و متى حدثت الهجرة الثانية ؟ .....

5/ و إلى أين كانت ؟ .....

السِؤال الثاني : (3ن)

اختر الجواب الصحيح بوضع علامة (×) :

* الاحتفال بعيد العمال : حدث اجتماعي ☐ ، حدث وطني ☐ ، حدث عالمي ☐ .
* تمت مبايعة الأمير عبد القادر سنة : 622 م ☐ ، 1789م ☐ ، 1832 ☐ .
* يبدأ تاريخ العصر الوسيط من سنة : 476 م ☐ ، 615 م ☐ ، 1453 م ☐ .
* من الصفات الذميمة التي اتصف بها العرب في الجاهلية هي : الحقد ☐ ، الغش ☐ ، الثأر ☐ .
* ولد الرسول صلى الله عليه و سلم سنة : 591 م ☐ ، 571 م ☐ ، 589 م ☐ .
* يرتبط التاريخ الميلادي بميلاد سيدنا : نوح عليه السلام ، موسى عليه السلام ، عيسى عليه السلام) .
☐ ☐ ☐

السؤال الثالث : (2ن)

ضع في الجدول تحت كل عصر التاريخ المناسب له :

476 م - 1789 - 1453 م - 3200 ق.م

العصر	العصر الوسيط	العصر الحديث	العصر المعاصر	العصر القديم
تاريخه	.....	.....	.....	.....

بالتوفيق

www.ency-education.com/4ap.html

تصحيح امتحان الفصل الأول المقترح في التاريخ رقم 6

السؤال الأول : (5ن)

أجب عن الأسئلة التالية :

1/ حدثت الهجرة الأولى : في سنة **615 ميلادي** .

2/ كانت هذه الهجرة : **الى الحبشة** .

3/ لأن : **المسلمون تعرضوا إلى الإيذاء من طرف قريش فأمرهم الرسول صلى الله عليه و سلم بالهجرة**

4/ حدثت الهجرة الثانية : **سنة 622 ميلادي** .

5/ كانت : **هذه الهجرة من مكة إلى المدينة المنورة (يثرب)** .

السؤال الثاني : (3ن)

اختر الجواب الصحيح بوضع علامة (×) :

* الاحتفال بعيد العمال حدث اجتماعي ☐ ، حدث وطني ☐ ، حدث عالمي ☒ .
* تمت مبايعة الأمير عبد القادر سنة : **622** م ☐ ، **1789**م ☐ ، **1832** ☒ .
* يبدأ تاريخ العصر الوسيط من سنة : **476** م ☒ ، **615** م ☐ ، **1453** م ☐ .
* من الصفات الذميمة التي اتصف بها العرب في الجاهلية هي : **الحقد** ☐ ، **الغش** ☐ ، **الثأر** ☒ .
* ولد الرسول صلى الله عليه و سلم سنة : **591** م ☐ ، **571** م ☒ ، **589** م ☐ .
* يرتبط التاريخ الميلادي بميلاد سيدنا : **نوح عليه السلام** ☐ ، **موسى عليه السلام** ☐ ، **عيسى عليه السلام** ☒ .

السؤال الثالث : (2ن)

ضع في الجدول تحت كل عصر التاريخ المناسب له :

476 م - 1789 - 1453 م - 3200 ق.م

العصر	العصر الوسيط	العصر الحديث	العصر المعاصر	العصر القديم
تاريخه	476 م	1789 م	1453 م	3200 ق . م

www.ency-education.com/4ap.html

ابتدائية فرهي رشيد — السنـــة الدراسية 2018/2017

السنة الرابعة ابتدائي — المقاطعة ع 29 بالأخضـــــرية

امتحان الفصل الأول المقترح في التاريخ رقم 7

السؤال الأول : (5ن)

ضع صحيح أو خطأ أمام كل عبارة :

* العصر الجاهلي من العصور التاريخية .....
* دامت حرب داحس و الغبراء أكثر من 40 سنة .....
* شهر شوال من الأشهر الميلادية .....
* الأشهر الهجرية عدد أيامها تتراوح بين 29 و 30 .....
* عدد أيام شهر جانفي 30 يوما .....
* اليوم العالمي للبيئة يصادف 05 جوان من كل شهر .....

السؤال الثاني : (3ن)

أربط بسهم بين الحدث و تاريخه :

- الهجرة النبوية •	• 01 محرم .
- عيد الأضحى المبارك •	• 05 أكتوبر .
- عيد الثورة •	• وقف اطلاق النار .
- وقف إطلاق النار •	• 10 ذي الحجة .
- يوم المعلم •	• 01 نوفمبر 1954 .
- رأس السنة الهجرية •	• 622 ميلادي .

السؤال الثالث : (2ن)

إليك مجموعة من التواريخ المعلمية صنفها في الجدول :

حفل ختان - ختم القرآن الكريم - الاحتفال بالمولد النبوي الشريف - الاحتفال بيوم العلم - عيد الثورة - الاحتفال باليوم العالمي للمعاقين - الاحتفال برأس السنة الأمازيعية - الاحتفال باليوم العالمي للبيئة - عيد الاستقلال - الحصول على شهادة عليا .

التاريخ المعلمي الشخصي	التاريخ المعلمي الإجتماعي	التاريخ المعلمي الوطني	التاريخ المعلمي العالمي
.....	.....	.....	.....
.....	.....	.....	.....
.....	.....	.....	.....
.....	.....	.....	.....
.....	.....	.....	.....

بالتوفيق

www.ency-education.com/4ap.html

تصحيح امتحان الفصل الأول المقترح في التاريخ رقم 7

السؤال الأول : (3ن)

ضع صحيح أو خطأ أمام كل عبارة :

* العصر الجاهلي من العصور التاريخية — خطـــــأ
* دامت حرب داحس و الغبراء أكثر من 40 سنة — صحيـــــح
* شهر شوال من الأشهر الميلادية — خطـــــأ
* الأشهر الهجرية عدد أيامها تتراوح بين 29 و 30 — صحيـــــح
* عدد أيام شهر جانفي 30 يوما — خطـــــأ
* اليوم العالمي للبيئة يصادف 05 جوان من كل سنة — صحيـــــح

السؤال الثاني : (3ن)

أربط بسهم بين الحدث و تاريخه :

- الهجرة النبوية	01 محرم .
- عيد الأضحى المبارك	05 أكتوبر .
- عيد الثورة	19 مارس 1962 .
- وقف إطلاق النار	10 ذي الحجة .
- يوم المعلم	01 نوفمبر 1954 .
- رأس السنة الهجرية	622 ميلادي .

السؤال الثالث : (2ن)

إليك مجموعة من التواريخ المعلمية صنفها في الجدول :

حفل ختان - ختم القرآن الكريم - الاحتفال بالمولد النبوي الشريف - الاحتفال بيوم العلم - عيد الثورة - باليوم العالمي للمعاقين - الاحتفال برأس السنة الأمازيعية - الاحتفال باليوم العالمي للبيئة - عيد الاستقلال - الحصول على شهادة عليا .

التاريخ المعلمي الشخصي	التاريخ المعلمي الإجتماعي	التاريخ المعلمي الوطني	التاريخ المعلمي العالمي
- حفل ختان . - ختم القرآن الكريم . - الحصول على شهادة عليا .	- الاحتفال بالمولد النبوي الشريف . - الاحتفال برأس السنة الأمازيغية .	- الاحتفال بيوم العلم . - عيد الثورة . - عيد الاستقلال .	- اليوم العالمي للبيئة . - اليوم العالمي للمعاقين .

www.ency-education.com/4ap.html